脳トレプリント　【イラスト足し算①】

年　月　日　始め：　時　分　終わり：　時　分

◎次の四角の中の数字を全て足しましょう。

①

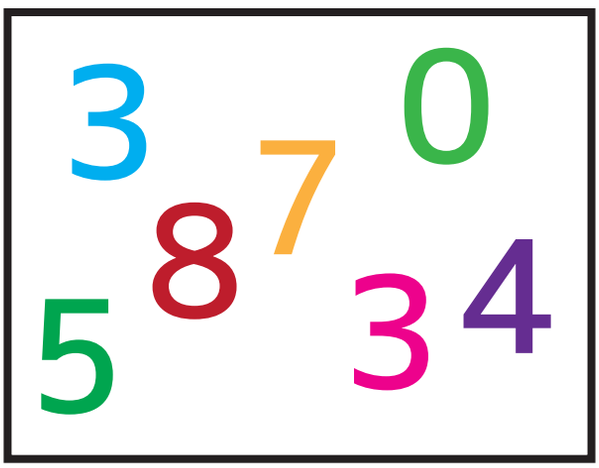

解答（　　）

④

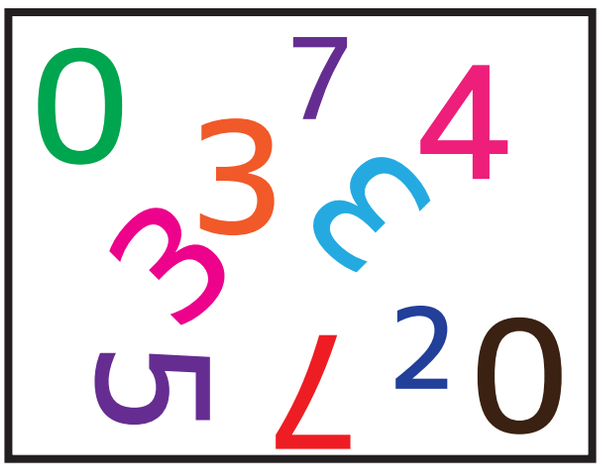

解答（　　）

②

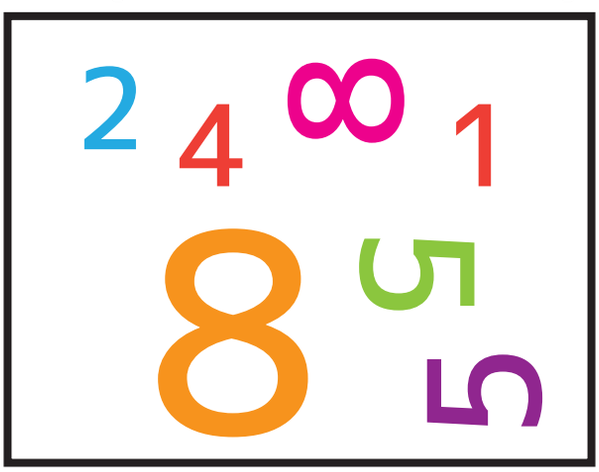

解答（　　）

⑤

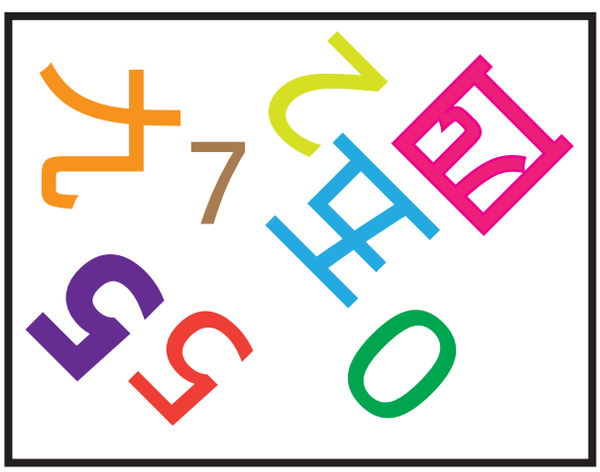

解答（　　）

③

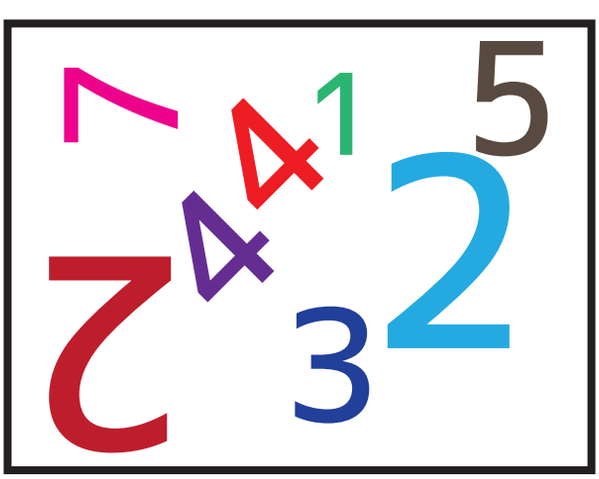

解答（　　）

⑥

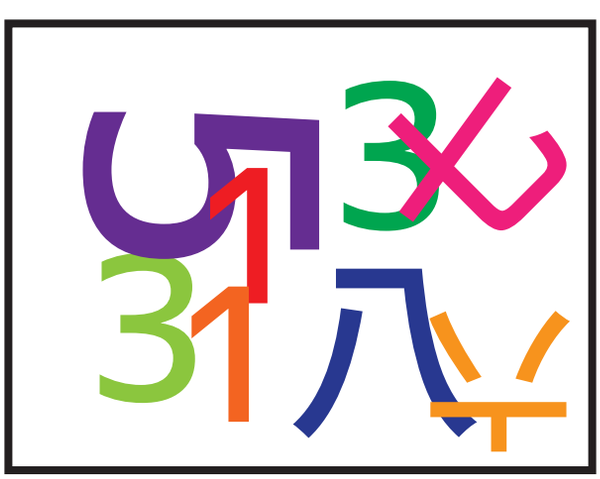

解答（　　）